Secretaria de Educação
Avenida Prefeito Valdirio Prisco, 193
Jardim Itacolomy
sec@ribeiraopires.sp.gov.br
(11) 4828-9600/ 4825-9270

ESCOLA MUNICIPAL MARIA SIQUEIRA DE PAULA		
Nome do aluno:		**Semana:34**
Professora:Celene	**SEGUE** Atividade de intensificação da aprendizagem	Turmas: 1° Ano
Componente Curricular: Língua Portuguesa	Entrega:Foto/vídeo/ Atividade impressa	
Componente Curricular: Matemática		

LÍNGUA PORTUGUESA

ATIVIDADE 1-

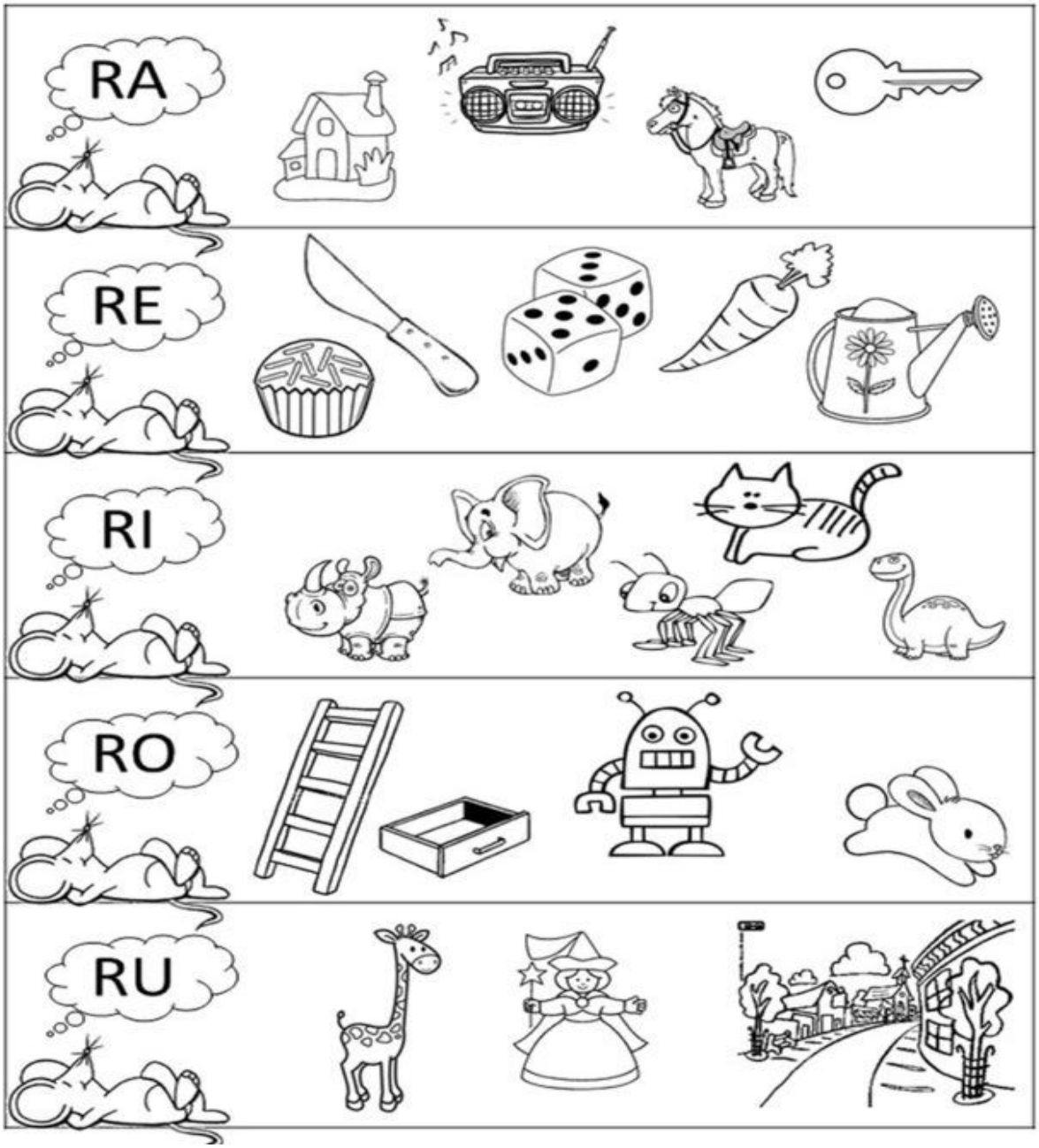

PINTE O QUE COMEÇA COM:

MATEMÁTICA

ATIVIDADE 2-

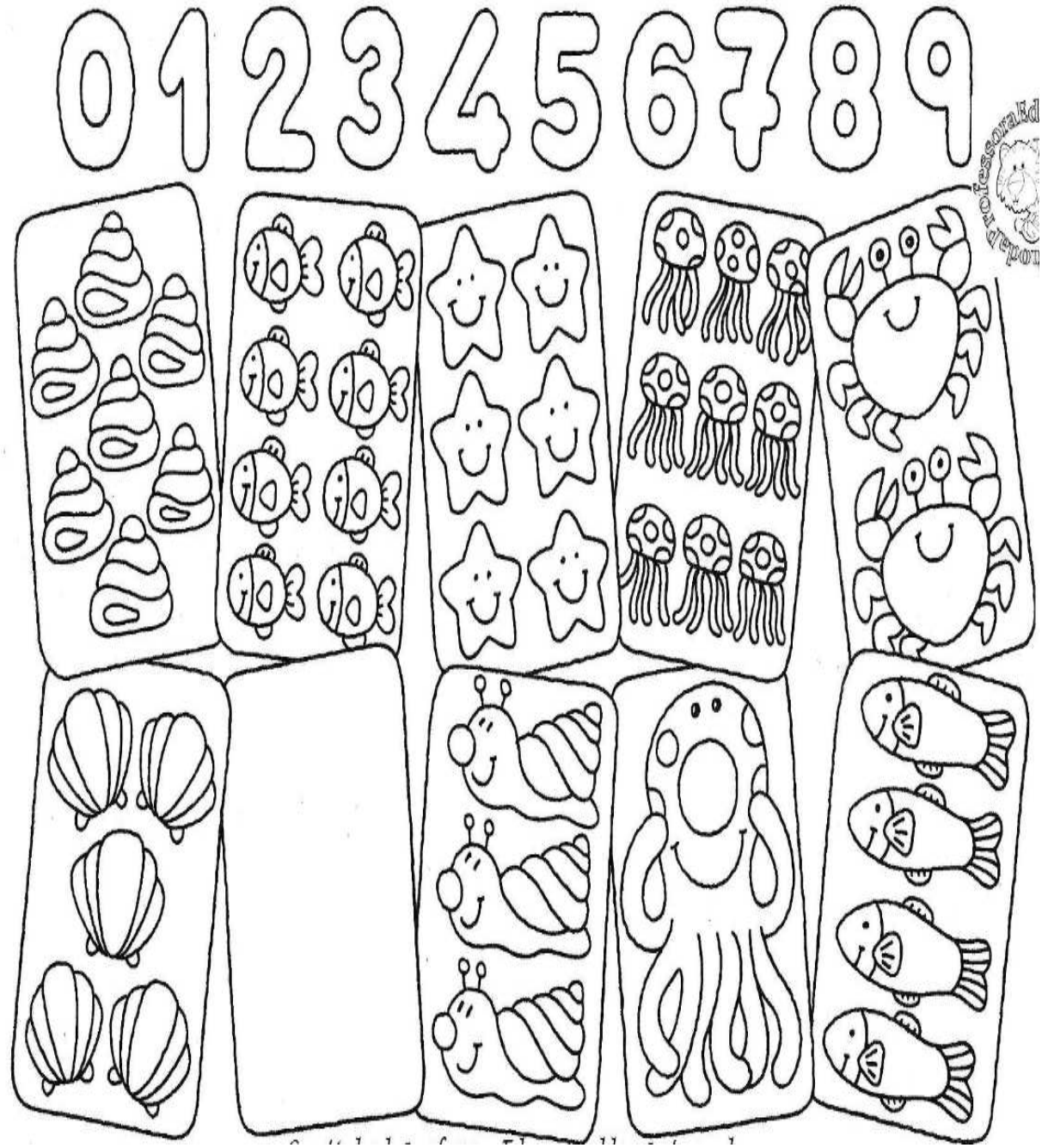

PINTE O NUMERI com a mesma cor da CARTA QUE CONTÉM A QUANTIDADE CORRESPONDENTE